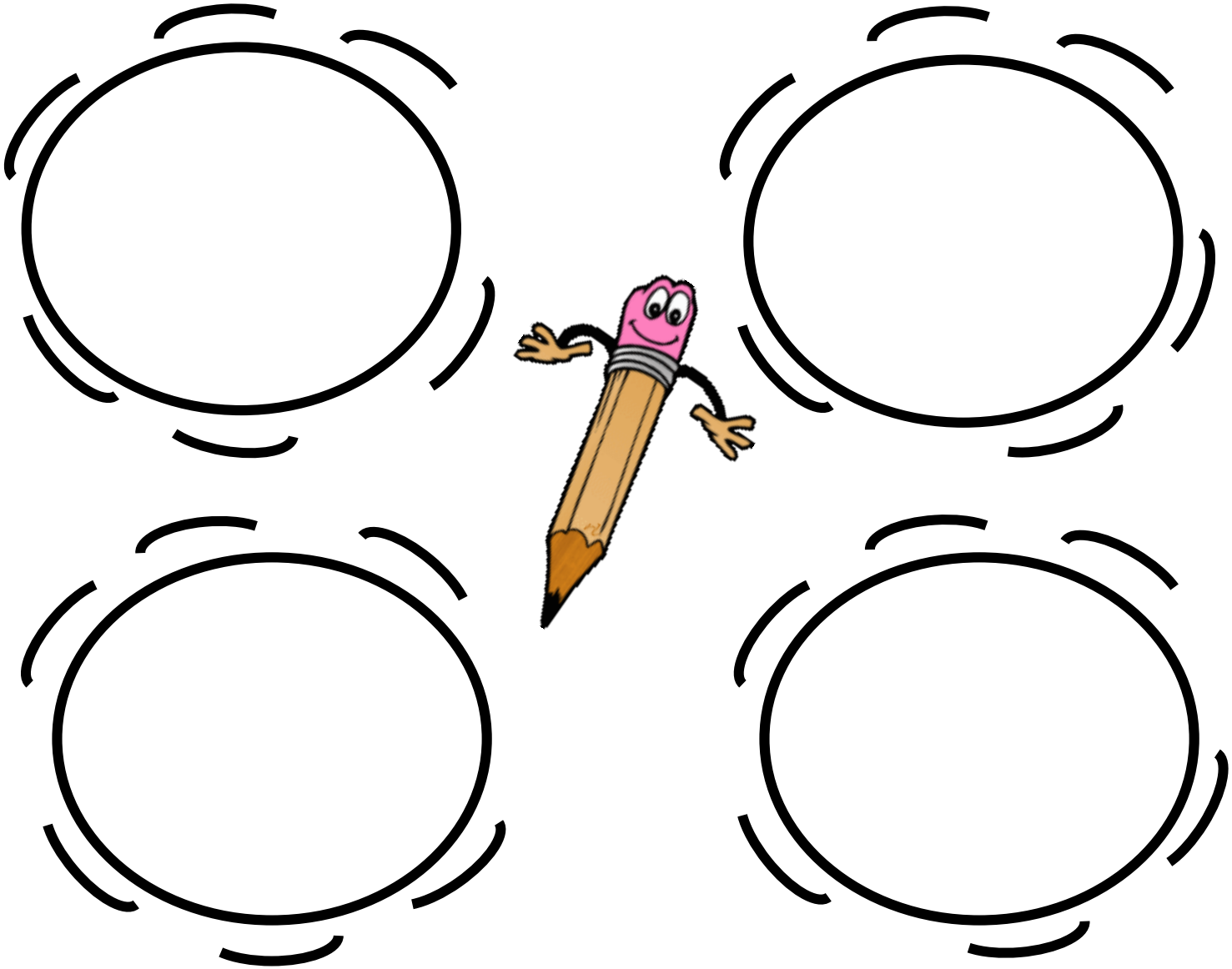

Dans un restaurant, il y a 4 tables.
Il y a 6 chaises autour de chaque table.
Combien de personnes peuvent s’asseoir dans ce restaurant ?

4 fois 6 chaises, c’est 6 + 6 + 6 + 6 ou 4 x 6

$$\boxed{4 \times 6 = 24}$$

24 personnes peuvent s’asseoir dans ce restaurant .