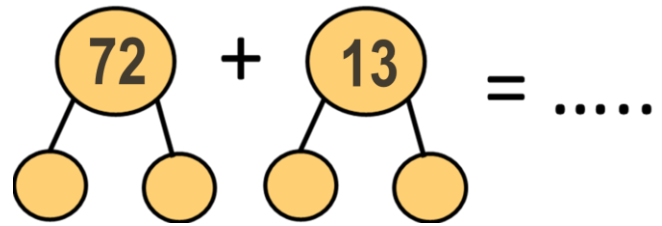
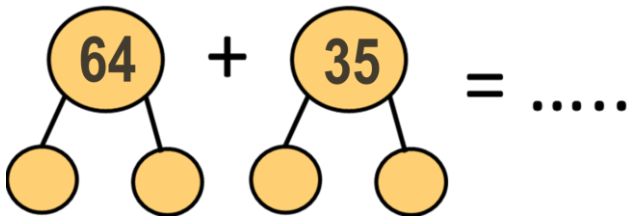
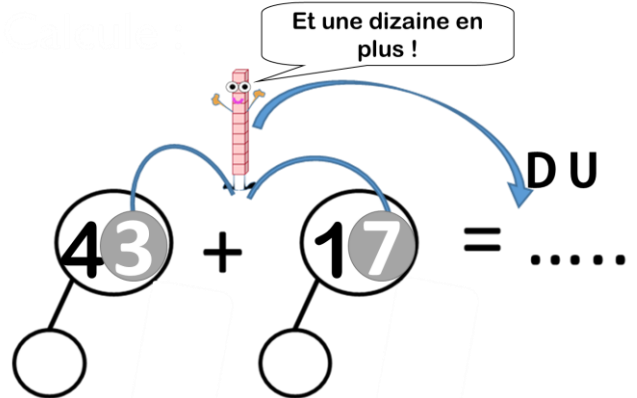
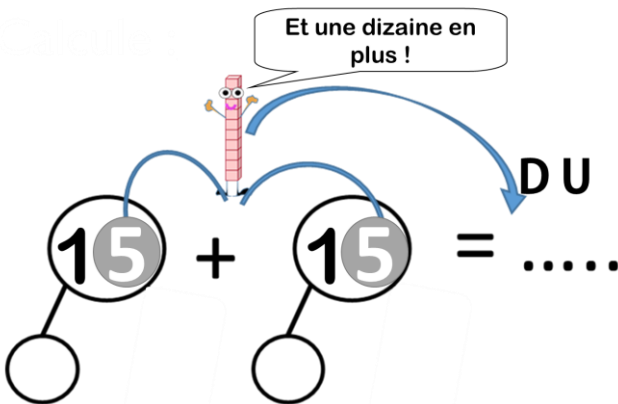


**NIVEAU 1 :** Je décompose puis j'additionne les dizaines entre elles et les unités entre elles.




**NIVEAU 2 :** Je commence par les unités, j'ai une dizaine en plus !

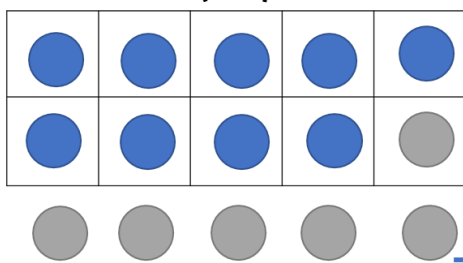


**NIVEAU 3 :** Je commence par les unités, j'ai une dizaine en plus et je la dépasse !

$$56 + 19 = 50 + 10 + 6 + 9 = 75$$



Entraîne - toi !



les unités

