LES CHOCOLATS DE LA MAITRESSE

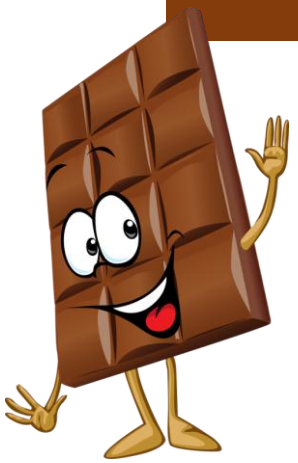

Calcule le nombre de chocolats avec une multiplication !

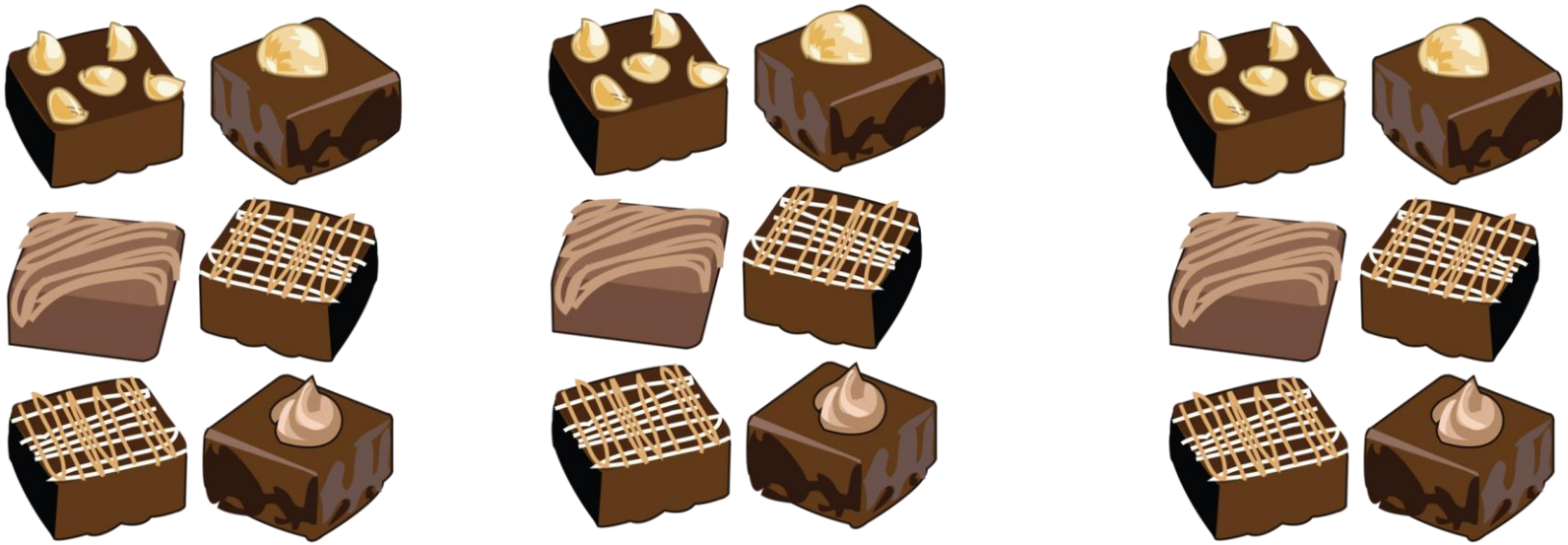

ReCreatisse.com

LES CHOCOLATS DE LA MAITRESSE

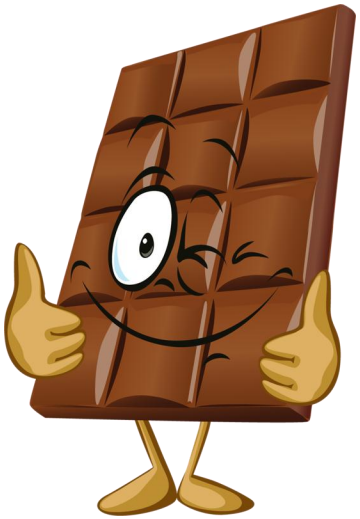

Calcule le nombre de chocolats avec une multiplication !

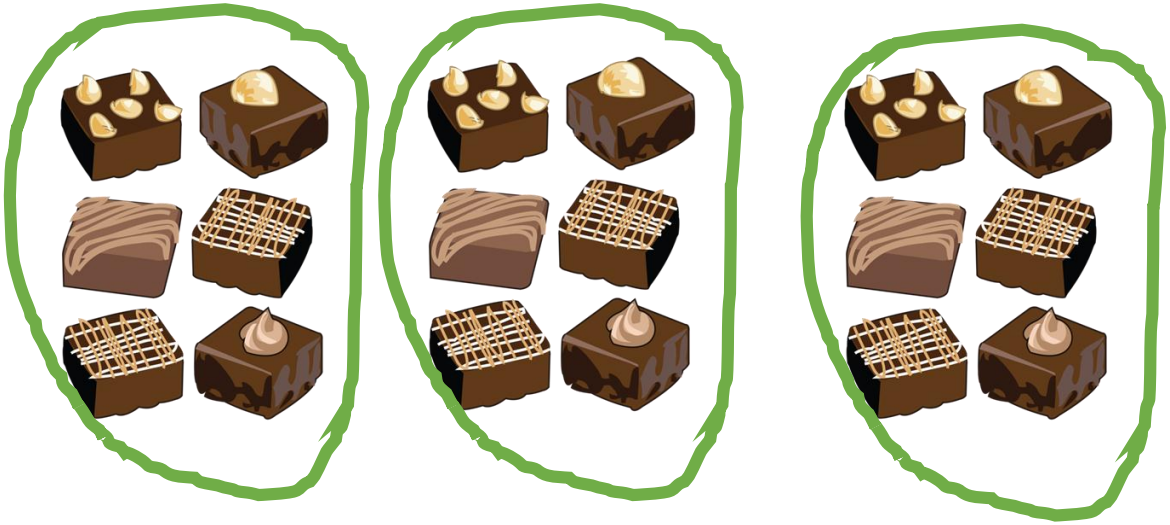

$$3 \times 6 = 18$$

ReCreatisse.com

LES CHOCOLATS DE LA MAITRESSE

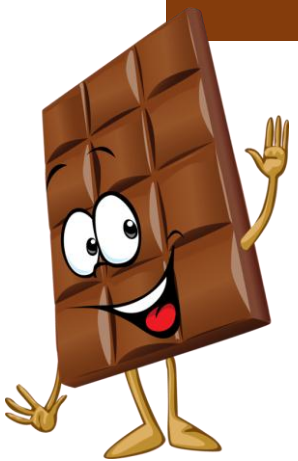

Calcule le nombre de chocolats avec une multiplication !

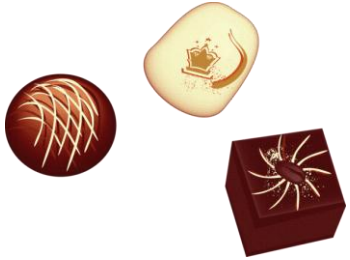

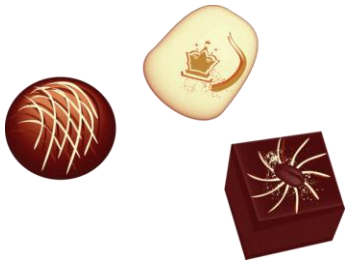

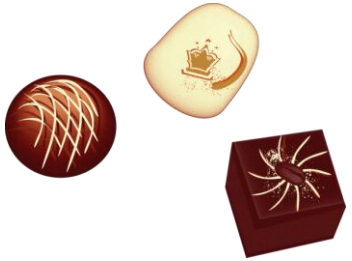

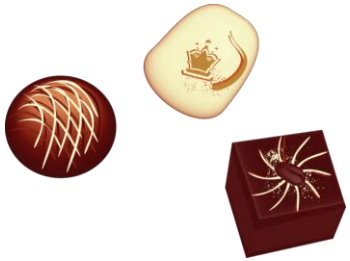

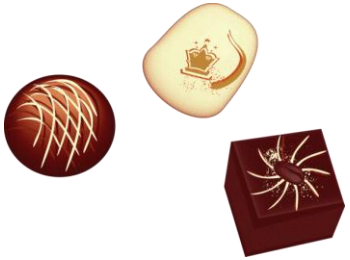

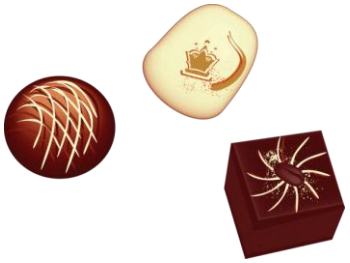

ReCreatisse.com

LES CHOCOLATS DE LA MAITRESSE

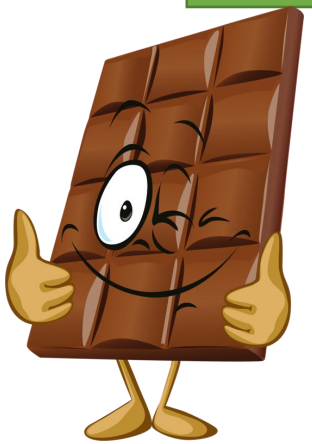

Calcule le nombre de chocolats avec une multiplication !

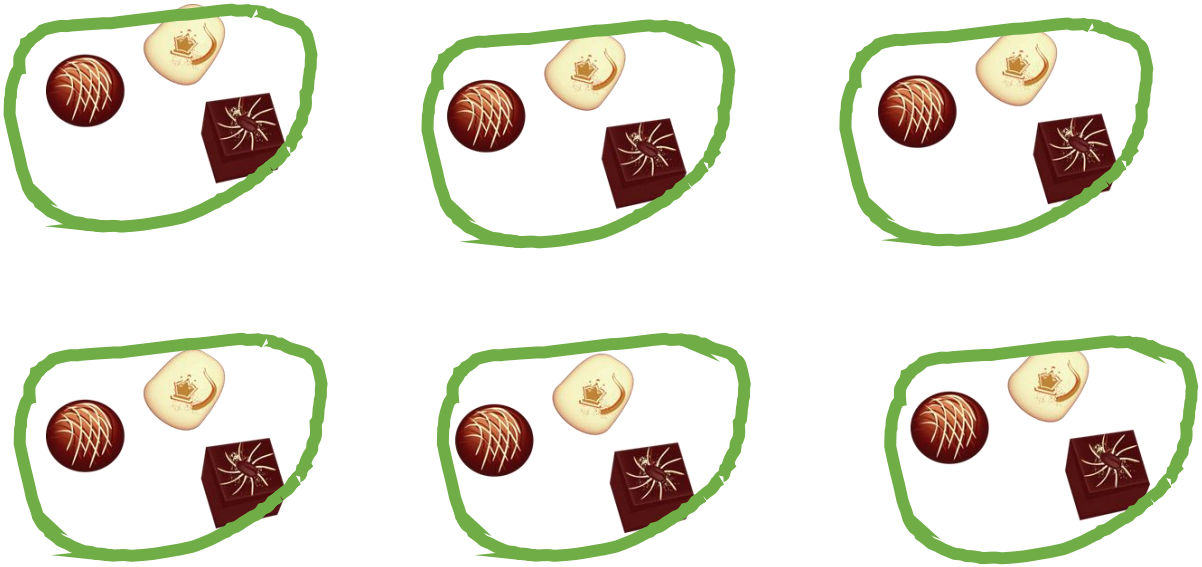

$$6 \times 3 = 18$$

ReCreatisse.com

LES CHOCOLATS DE LA MAITRESSE

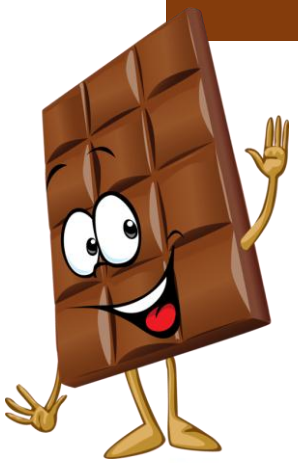

Calcule le nombre de chocolats avec une multiplication !

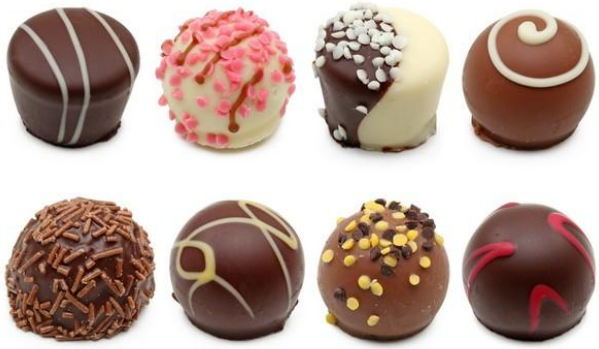

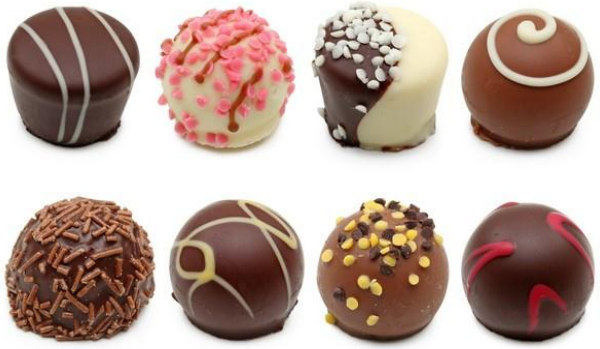

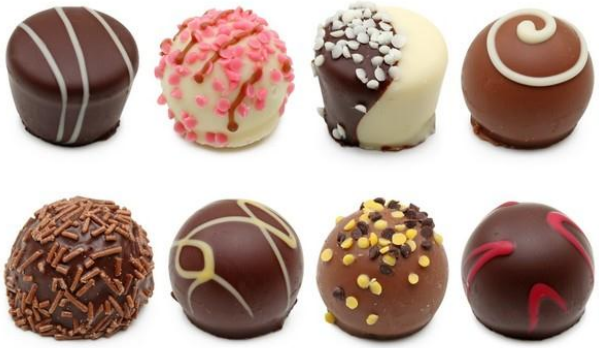

ReCreatisse.com

LES CHOCOLATS DE LA MAITRESSE

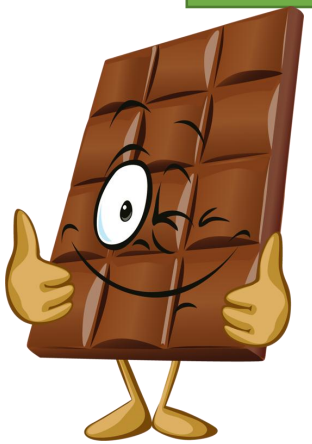

Calcule le nombre de chocolats avec une multiplication !

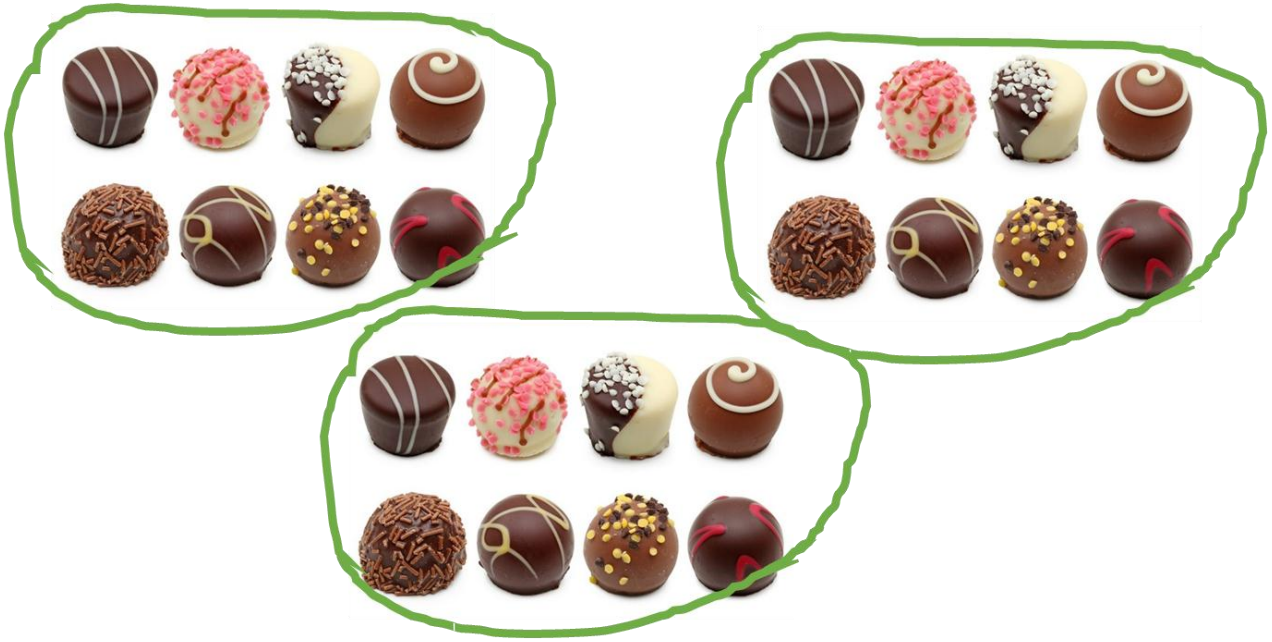

$$3 \times 8 = 24$$

ReCreatisse.com

LES CHOCOLATS DE LA MAITRESSE

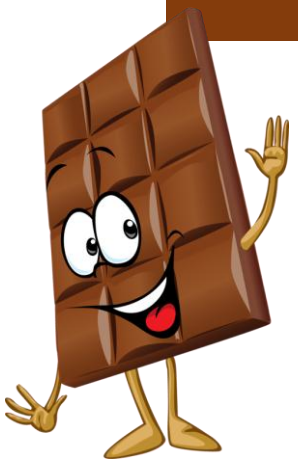

Calcule le nombre de chocolats avec une multiplication !

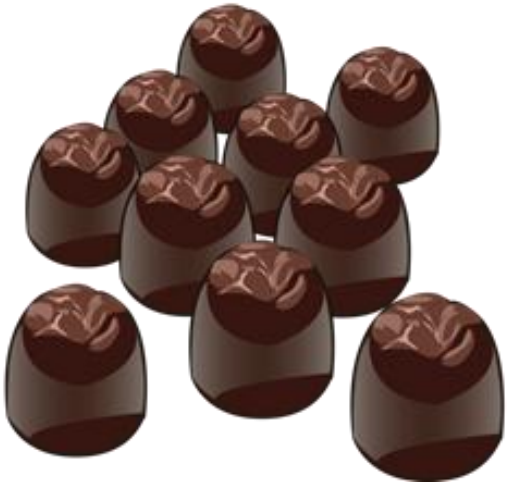

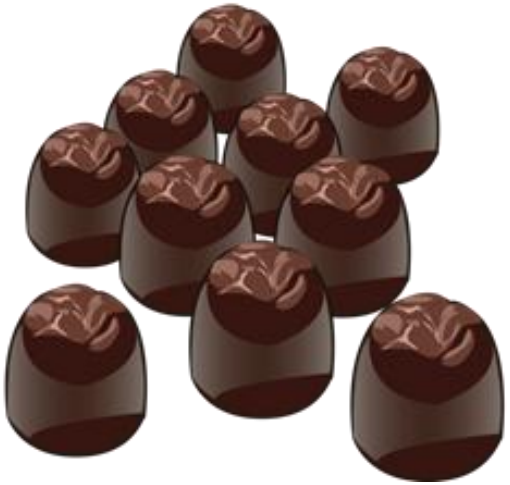

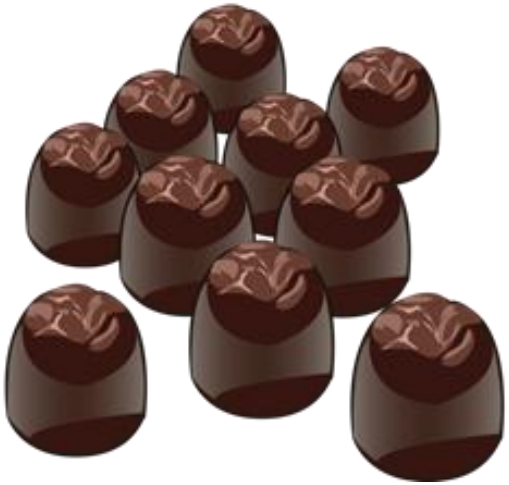

ReCreatisse.com

LES CHOCOLATS DE LA MAITRESSE

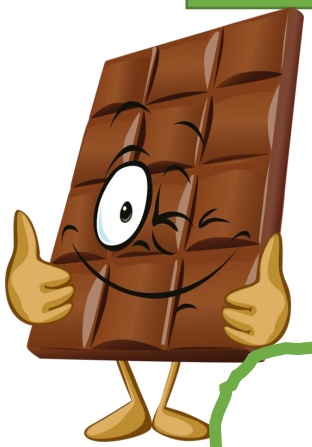

Calcule le nombre de chocolats avec une multiplication !

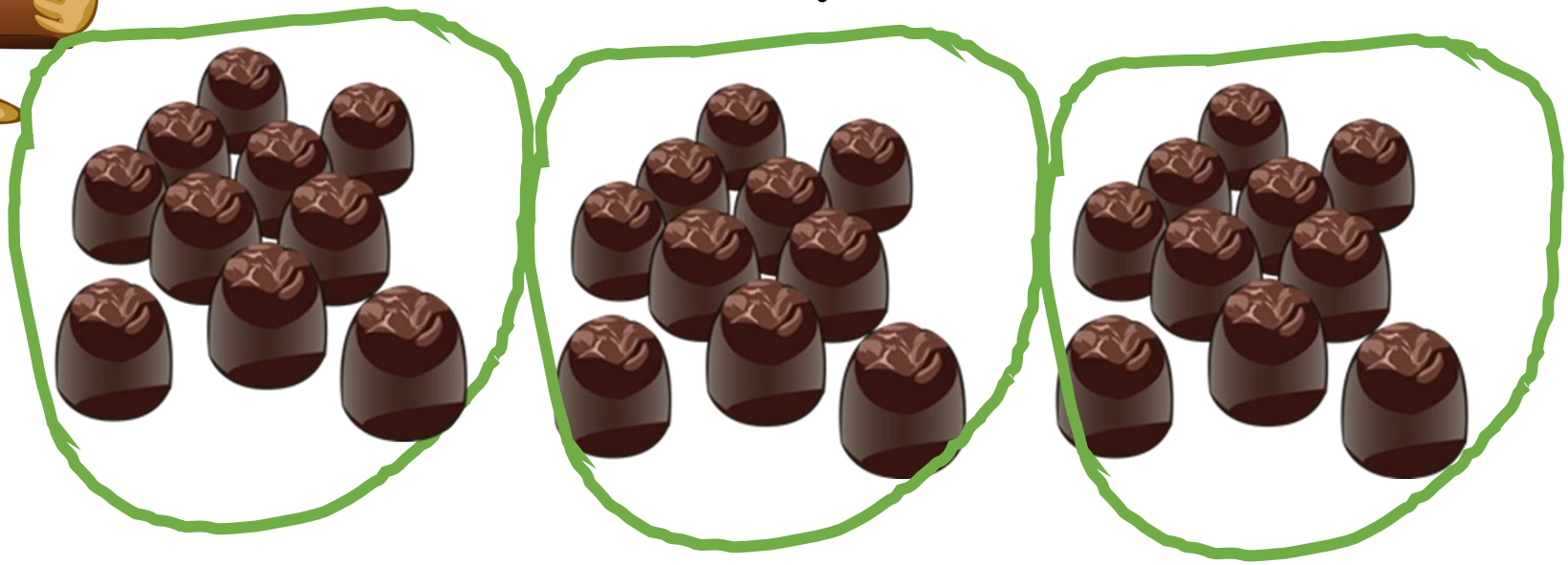

$$3 \times 10 = 30$$

ReCreatisse.com

LES CHOCOLATS DE LA MAITRESSE

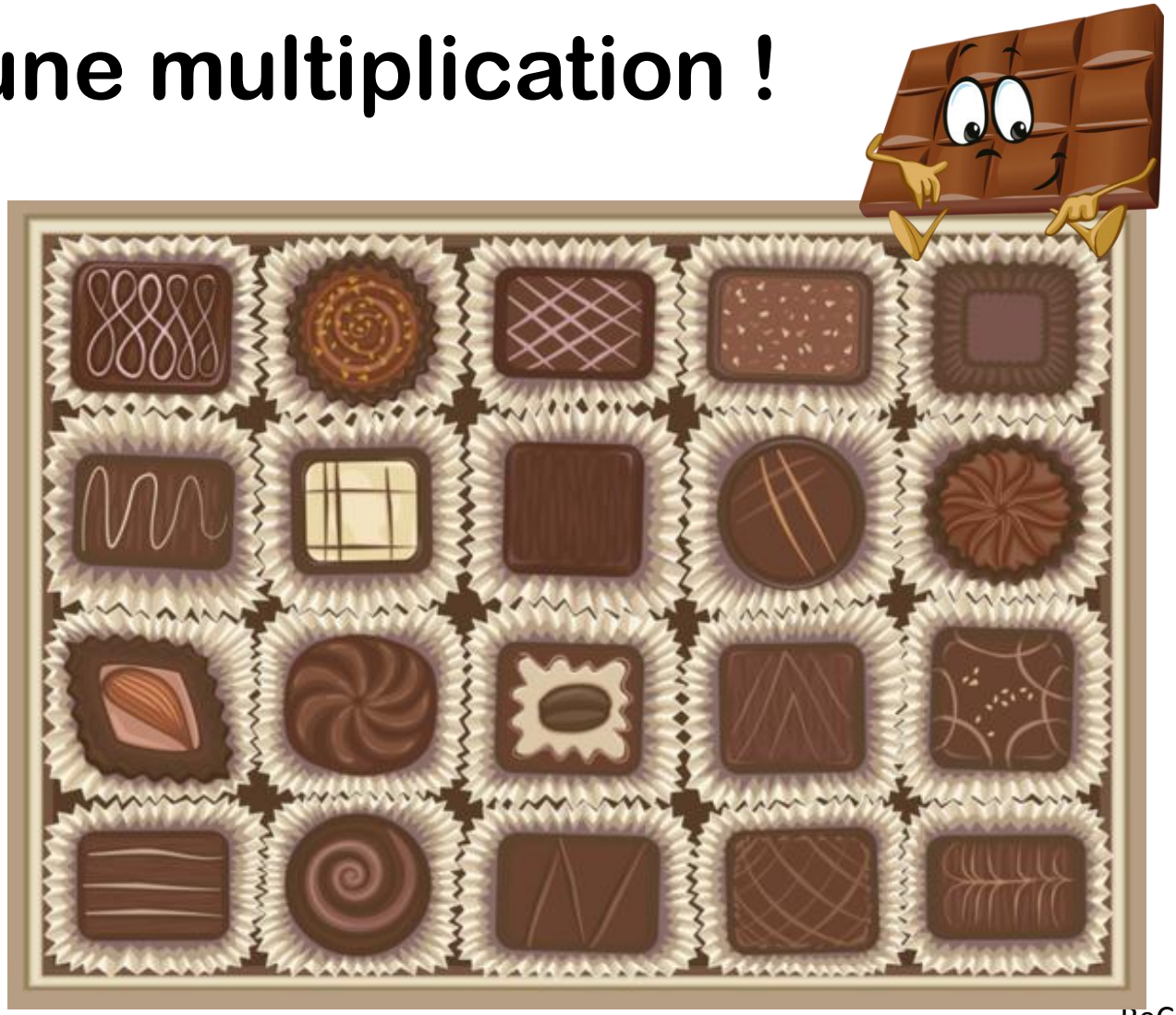

Calcule le nombre de chocolats avec une multiplication !

ReCreatisse.com

LES CHOCOLATS DE LA MAITRESSE

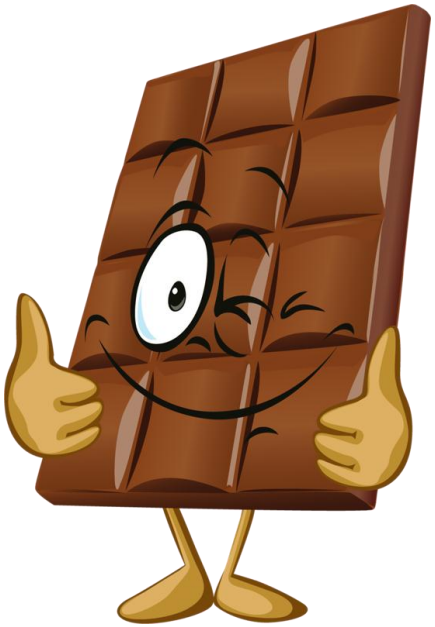

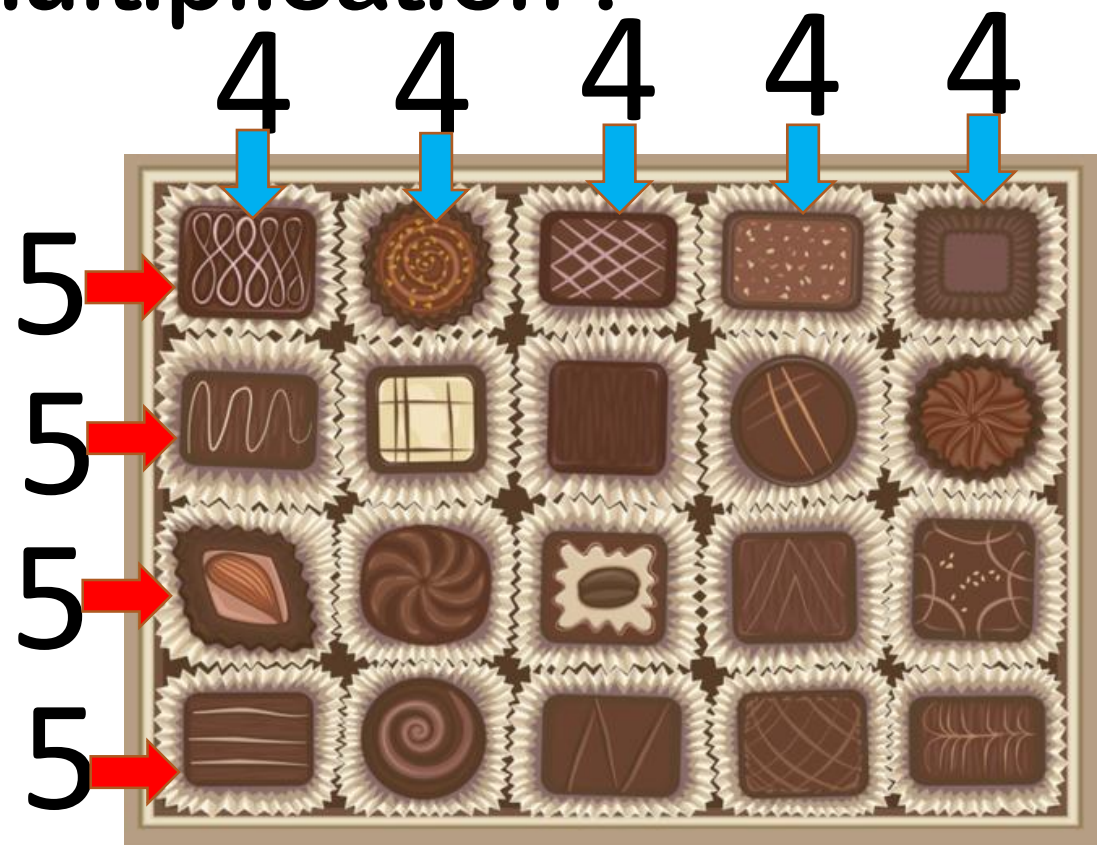

Calcule le nombre de chocolats avec une multiplication !

5 x 4 = 20 4 x 5 = 20

ReCreatisse.com