..... Quadrillages pirates

	1	2	3	4	5	6	7	8	9	10
A										
B										
C										
D										
E										
F										
G										
H										

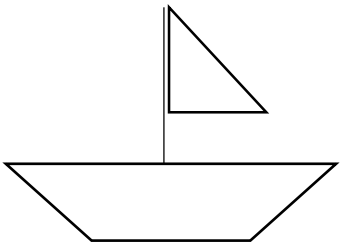

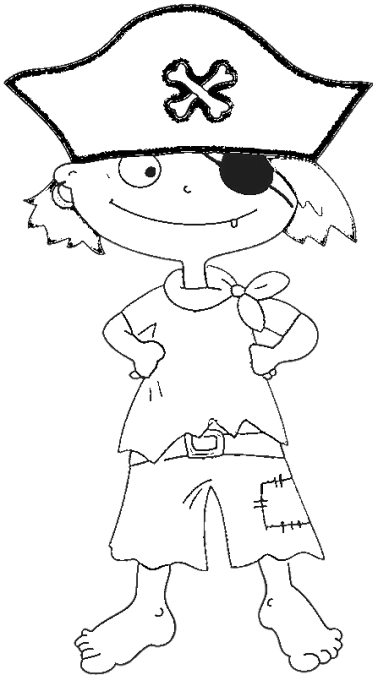

Dessine :

un bateau rouge (D, 9)

un bateau bleu (H, 4)

un bateau vert (B, 2)

un bateau jaune (A, 10)

un bateau gris (F, 5)

ReCreatisse.com

.....

Quadrillages pirates

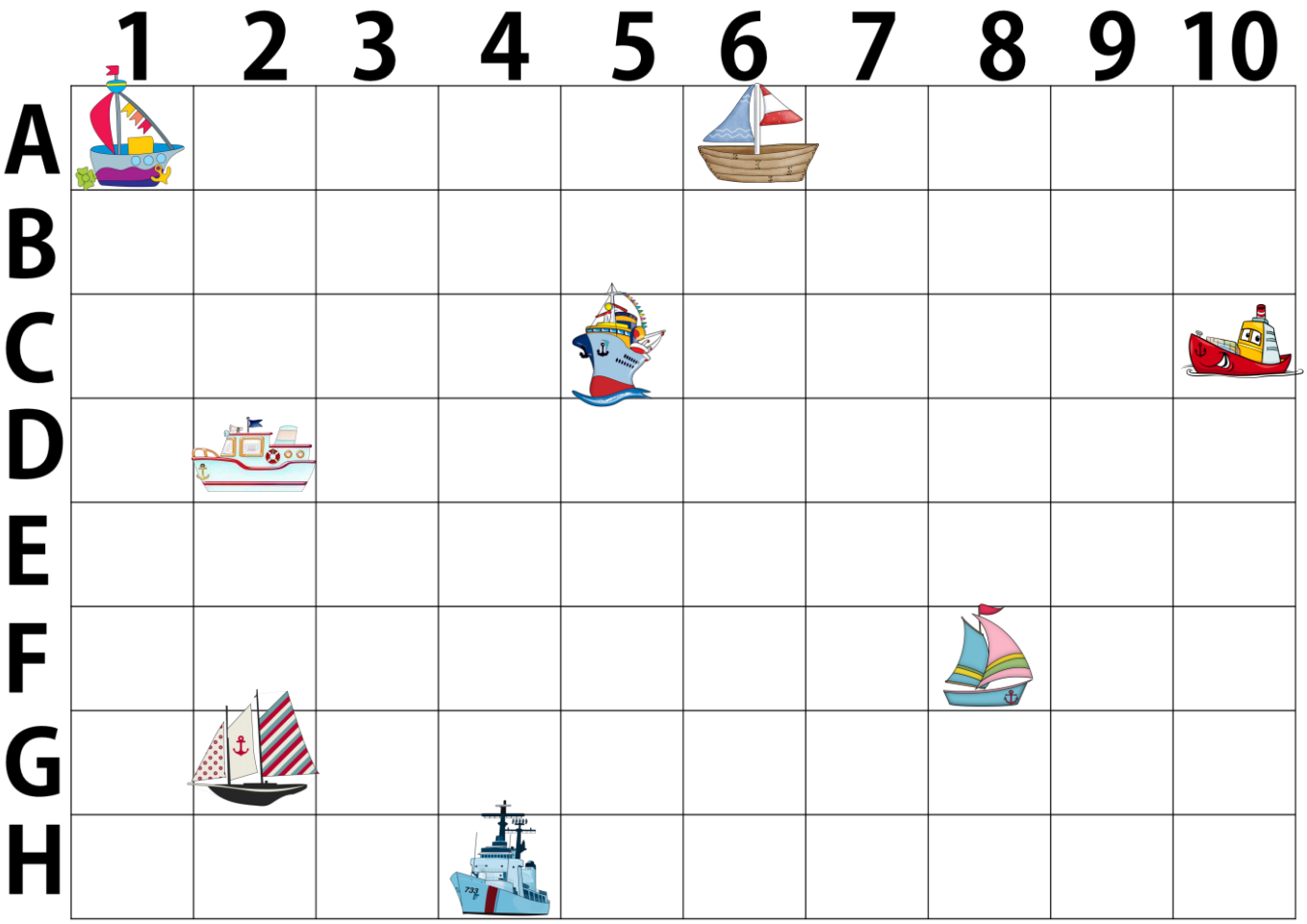

Indique la position des bateaux :

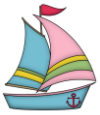 (..... , ...)

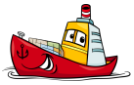 (..... , ...)

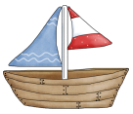 (..... , ...)

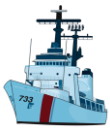 (..... , ...)

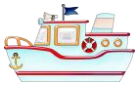 (..... , ...)

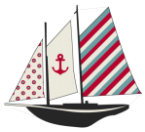 (..... , ...)

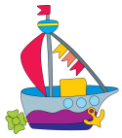 (..... , ...)

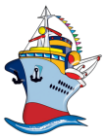 (..... , ...)

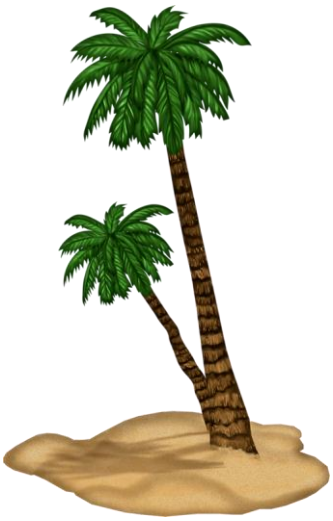

ReCreatisse.com

..... Dans les mailles du filet

Calcule pour découvrir les nombres mystérieux :

+	1	2	3	4	5
1					
2					
3					
4					

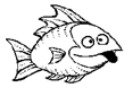 .....

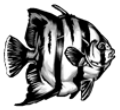 .....

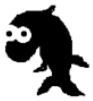 .....

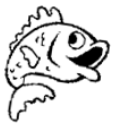 .....

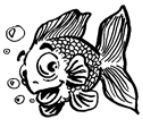 .....

+	6	7	8
3			
4			
5			
6			
7			
8			
9			

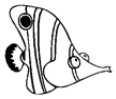 .....

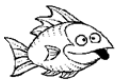 .....

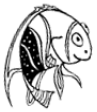 .....

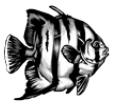 .....

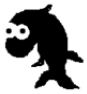 .....

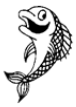 .....

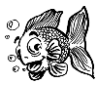 .....

ReCreatisse.com

..... Dans les mailles du filet

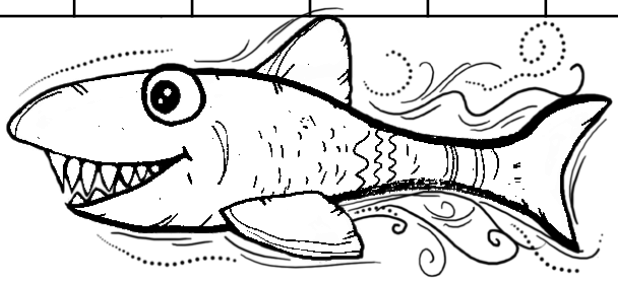

Calcule pour découvrir les nombres mystérieux :

+	0	1	2	3	4	5	6	7	8	9	10
0											
1											
2											
3											
4											
5											
6											
7											
8											
9											
10											

ReCreatisse.com