19 CE1

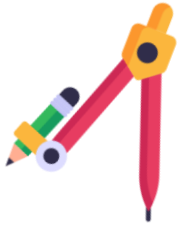

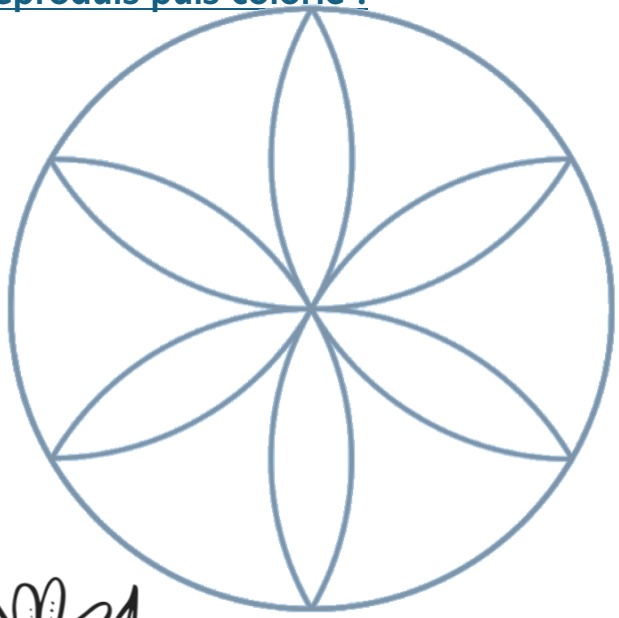

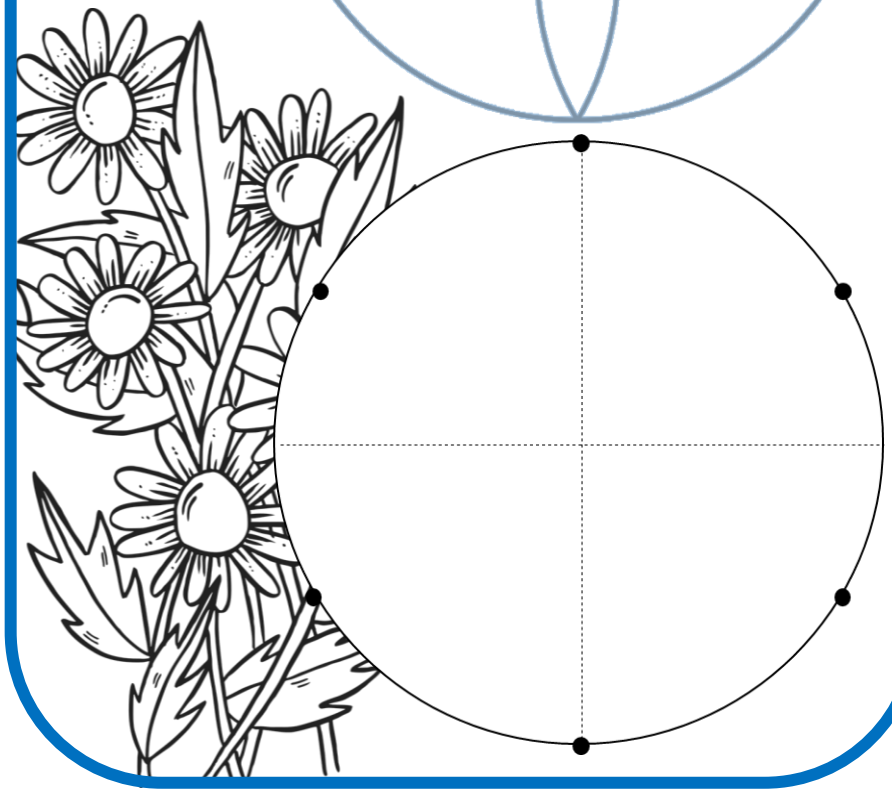

Reproduis puis colorie :

20 CE1

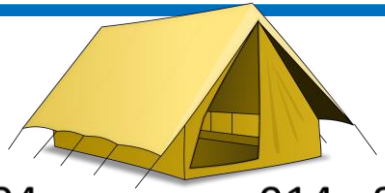

265 + 73 + 304 = ... 914 - 86 = ...

La distance de la maison au camping est de 120 km.
La voiture a déjà parcouru 80 km.
Combien de kilomètres reste-t-il à parcourir ?

schéma

calcul:

Calcul :

Phrase réponse :

.....

ReCreatisse.com